Tracer des droites parallèles

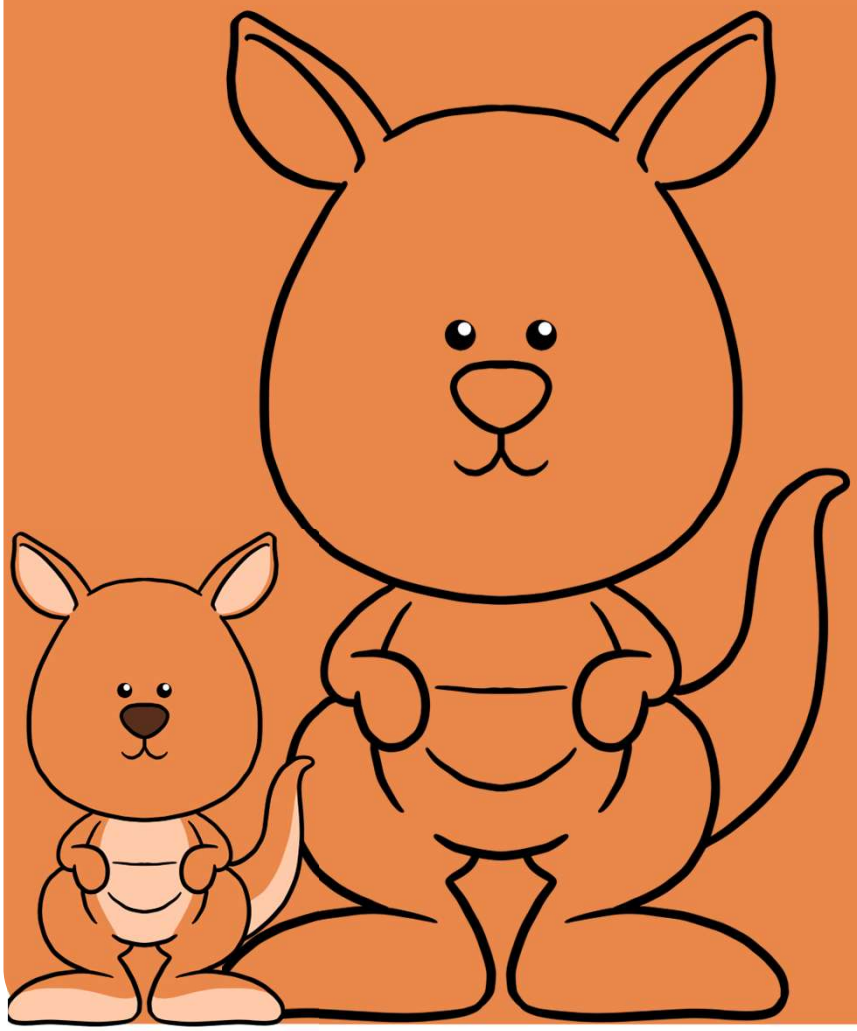

4 Primaire

Chemin des Maths 2024-2025

Nouveau référentiel

Observe la situation.

- On choisit le point de départ de la ligne qu'on tracerait.
- On se déplace uniquement sur la ligne du quadrillage :
  - On respecte le nombre de cases horizontales,
  - On respecte le nombre de cases verticales.
- On marque le second point.
- On trace une droite qui relie les deux points.

En appliquant ces deux techniques, ***TRACE*** une droite parallèle à chaque ligne ***bleue*.**

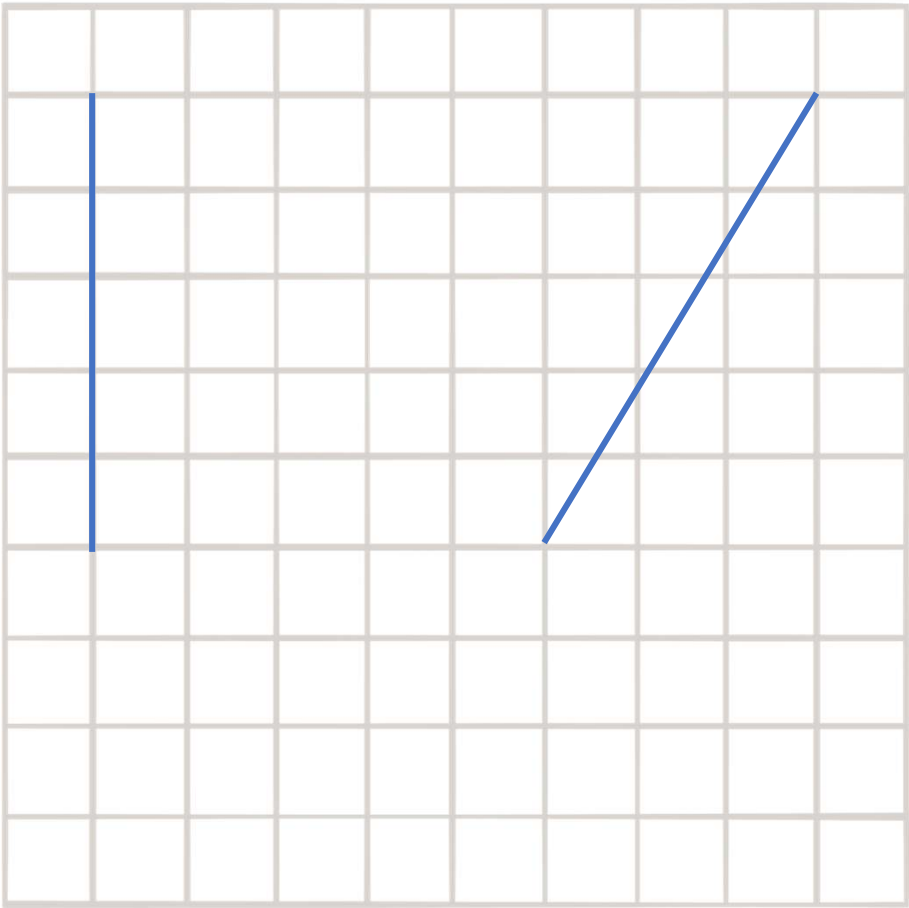

Repasse sur les droites parallèles en bleu.

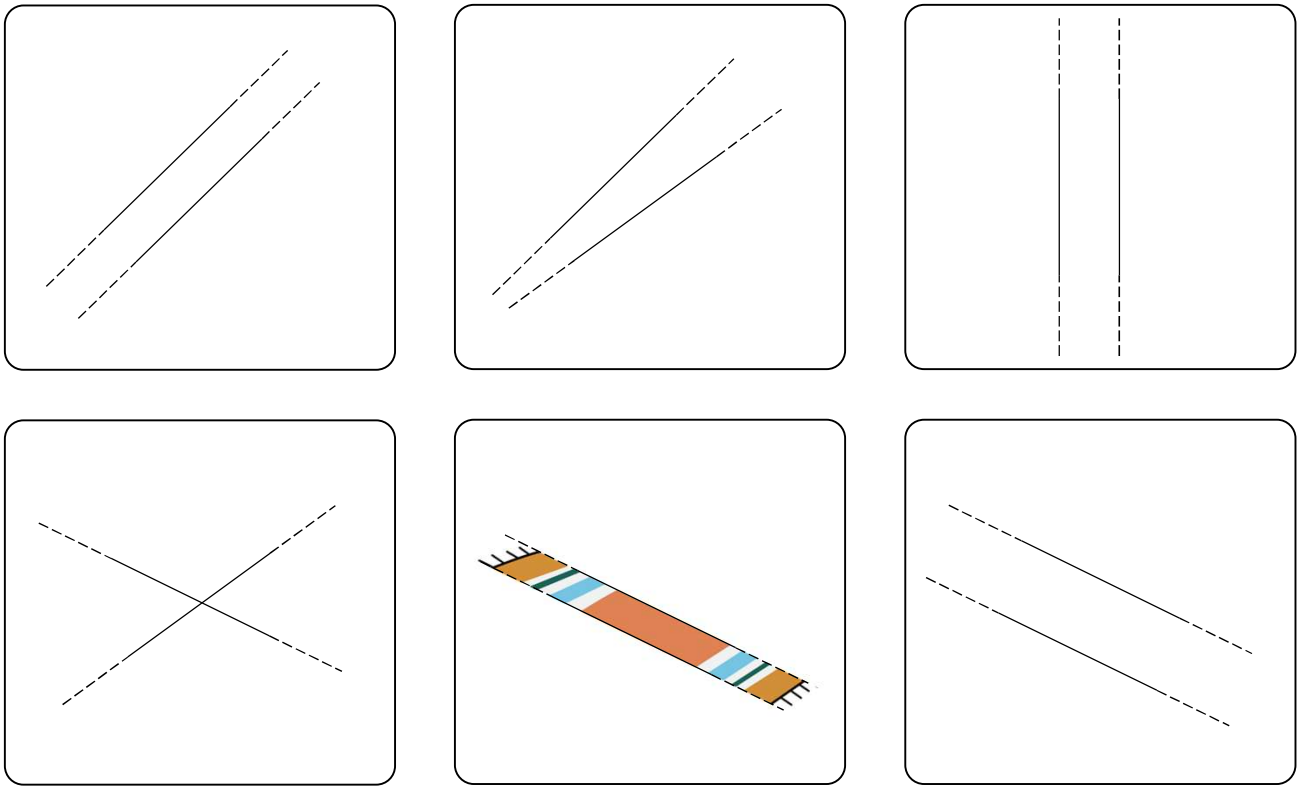

Repasse en bleu la ligne qui est parallèle à chaque ligne verte.

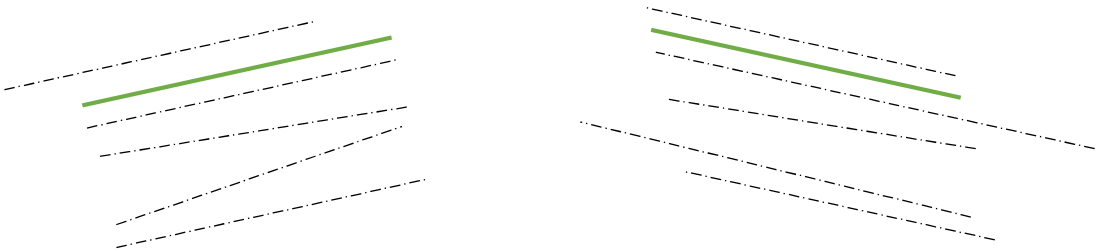